…..... …....
imię i nazwisko klasa

1.

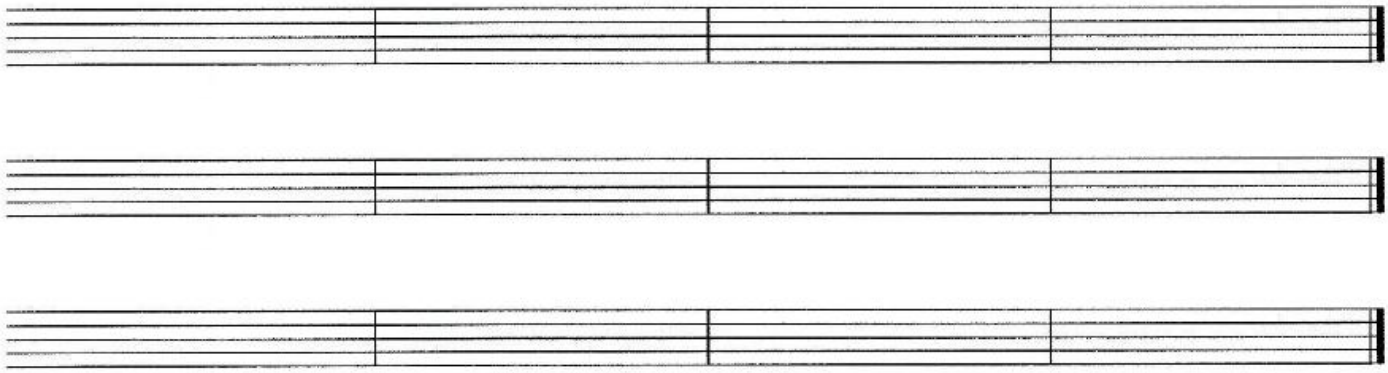

Napisz własne rytmy w takcie 6/8, 9/8 i 12/8. Wykorzystaj poznane wartości i grupy rytmiczne oraz szesnastkowe. Nie zapomnij wpisać metrum!

2. Zapisz tematy rytmiczne prawidłowo grupując wartości w takcie 6/8:

a)

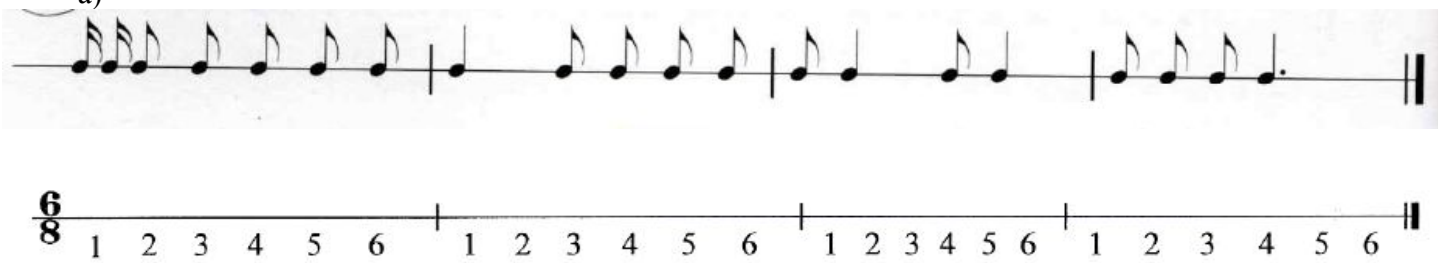

b)

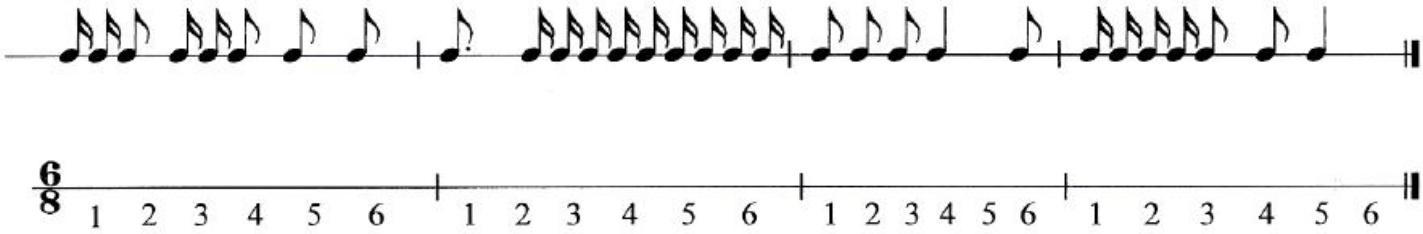

3.

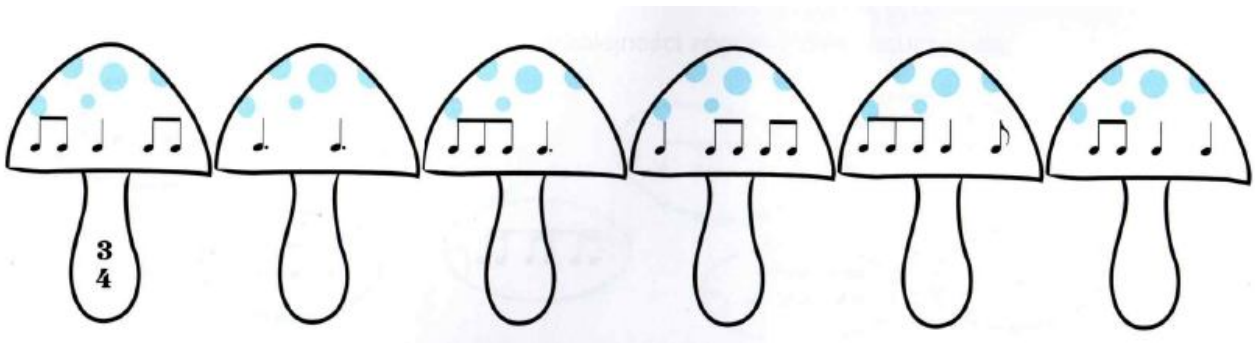

Wpisz oznaczenie taktu 3/4 lub 6/8 w podanych przykładach rytmów:

4.

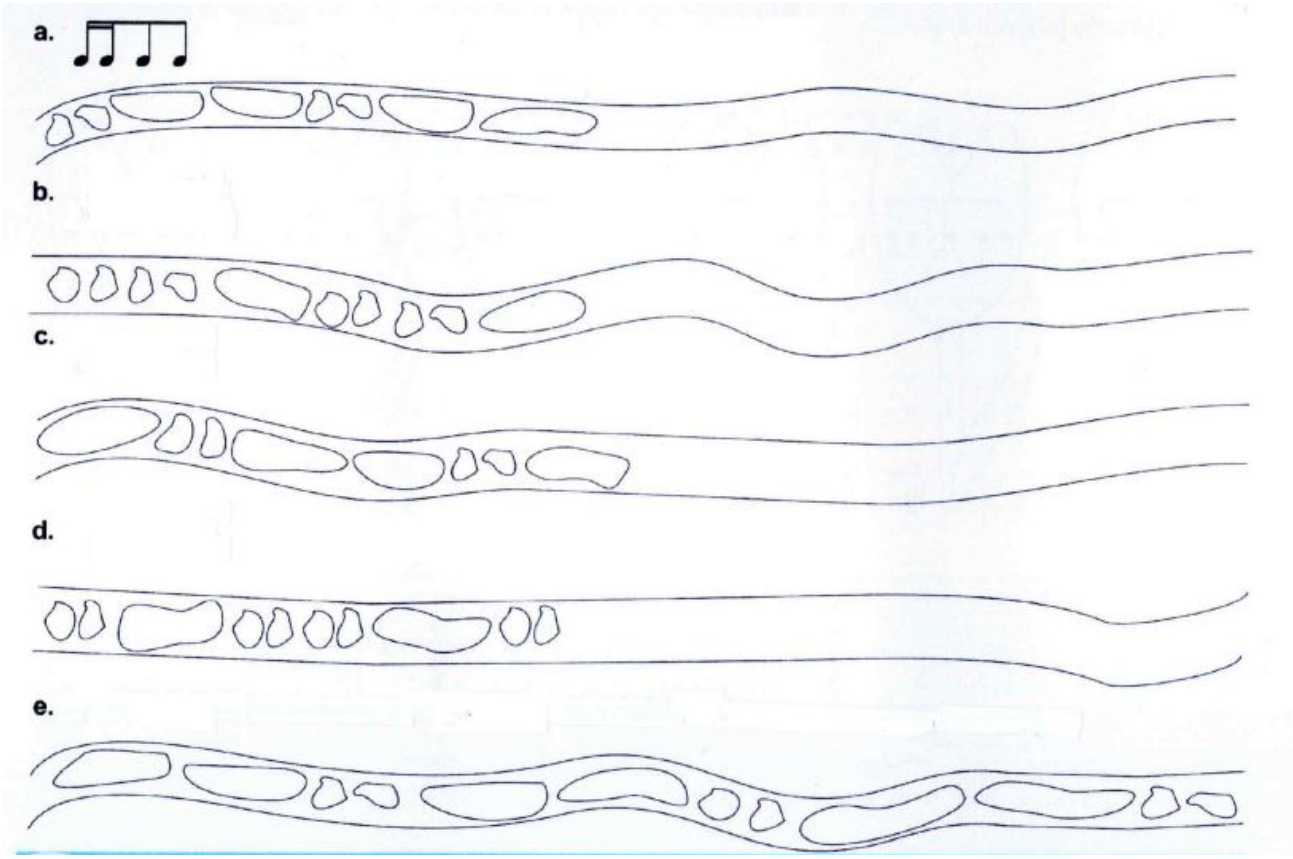

Ścieżki ogrodowe z kamieni zostały zaprojektowane na wzór grup szesnastkowych występujących w taktach ósemkowych. Napisz o jakie grupy chodzi:

Opracowała: mgr Natalia Pawlak